Punkt, Komma, Strich
Das hr2-Kinderfunkkolleg Mathematik

Begleitmaterial zu „Symmetrie“ · Sequenz 2

Die folgenden Seiten beinhalten das Begleitmaterial zur Unterrichtseinheit „Symmetrie“, Sequenz 2. Alle Arbeitsblätter sind als Klassensatz auszudrucken. Fett gedruckte Arbeitsblätter sind nur für die Lehrkraft als Unterrichtsmaterial gedacht.

Inhalt

Geometrische Figuren 1
Arbeitsblatt Geometrische Figuren 2
Arbeitsblatt Achsensymmetrie 3

Geometrische Figuren

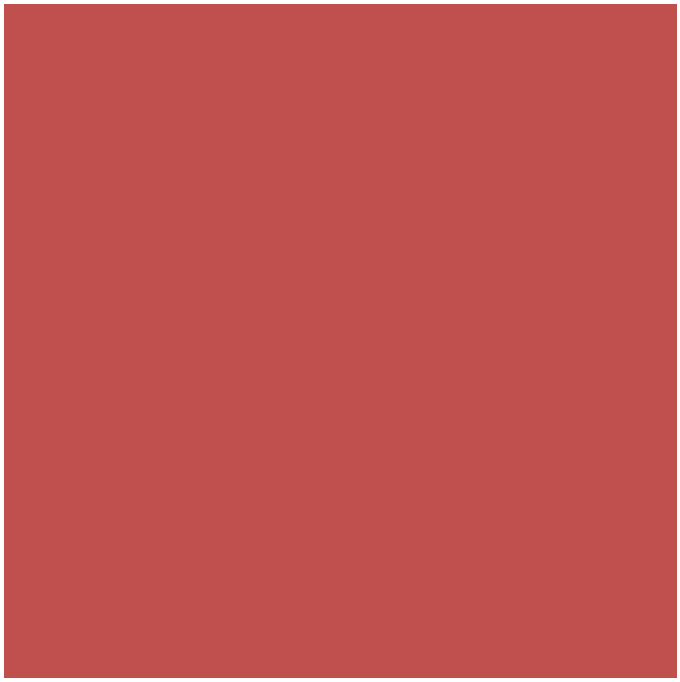

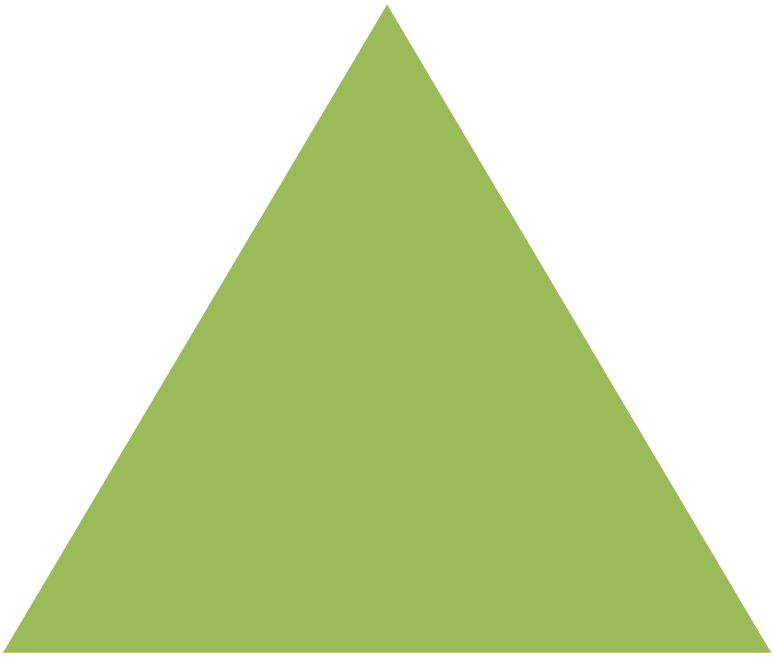

Punkt, Komma, Strich
Das hr2-Kinderfunkkolleg Mathematik

Punkt, Komma, Strich
Das hr2-Kinderfunkkolleg Mathematik

Arbeitsblatt Geometrische Figuren

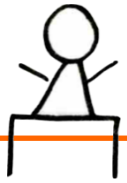

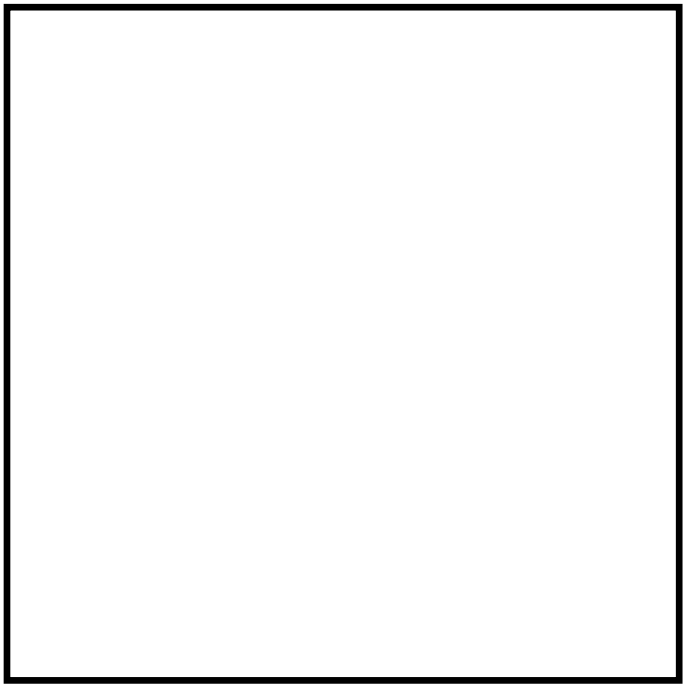

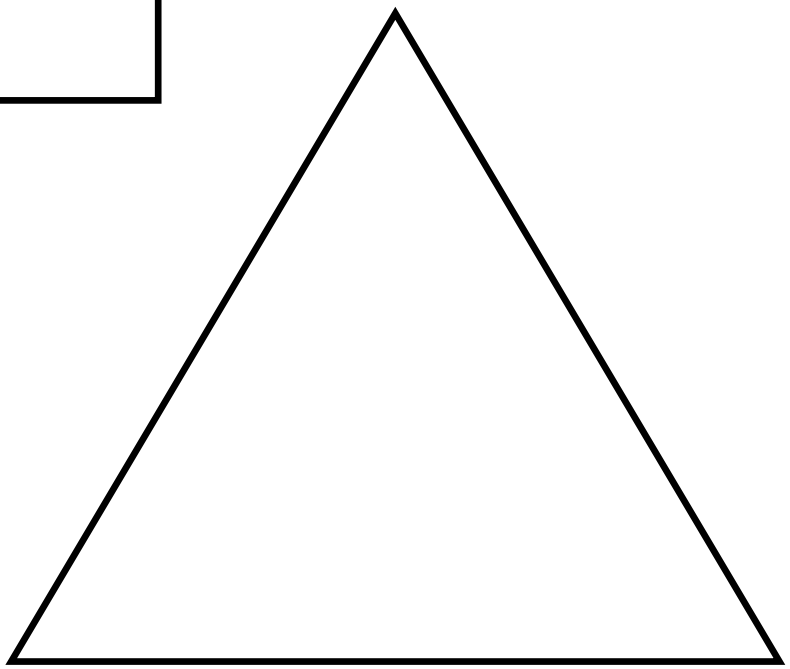

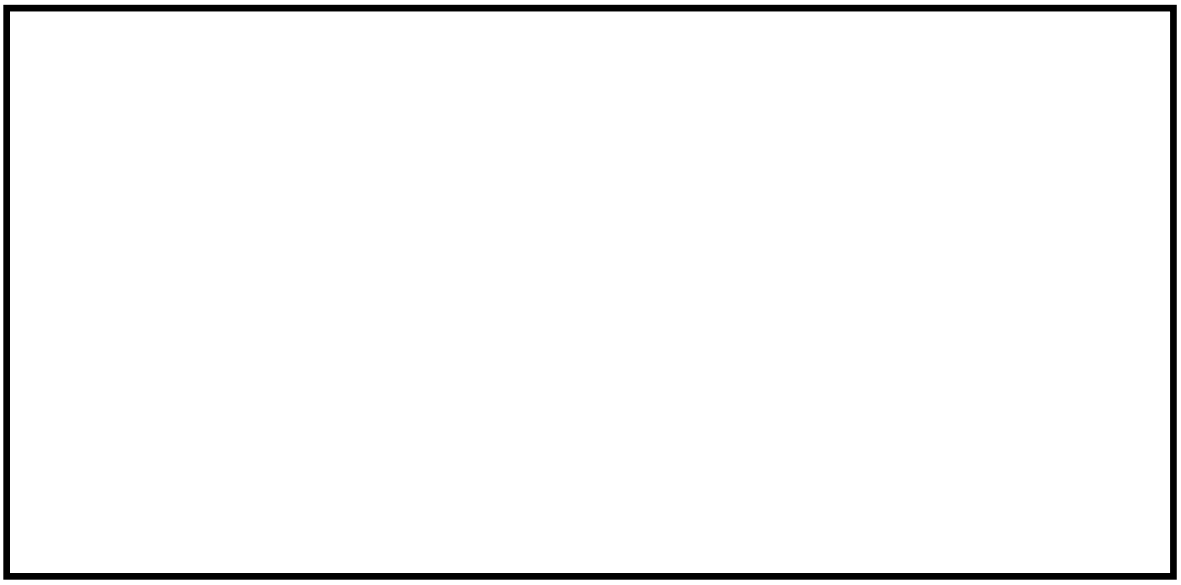

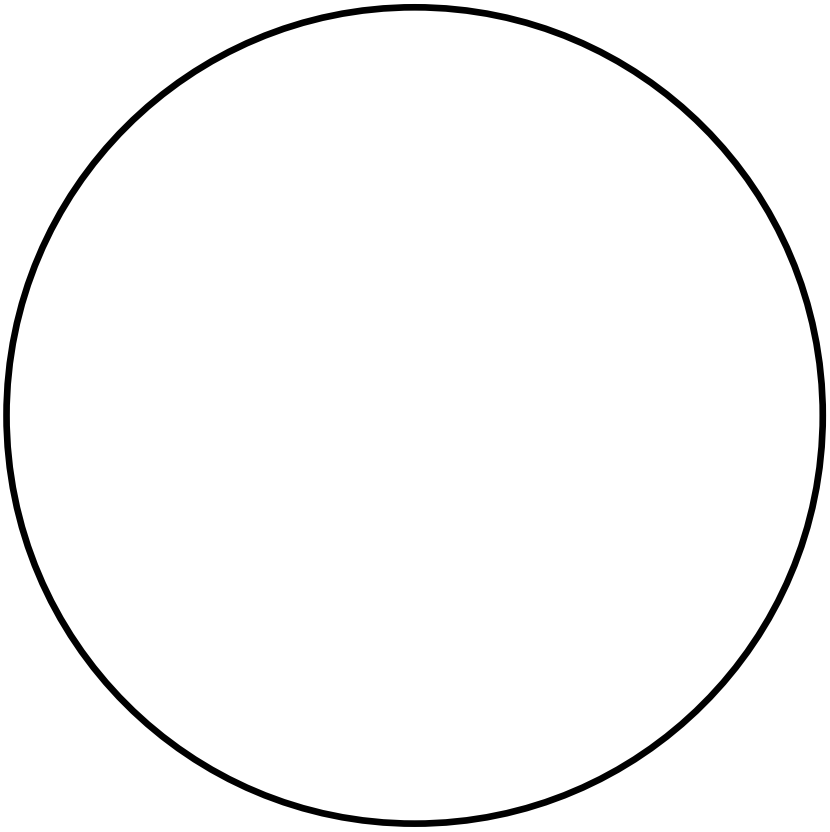

Aufgabe:

1) Schneide die geometrischen Figuren aus
2) Finde durch Falten die Achsensymmetrien heraus

Punkt, Komma, Strich
Das hr2-Kinderfunkkolleg Mathematik

Arbeitsblatt Achsensymmetrie

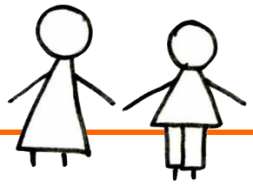

Aufgabe:

1) Zeichnet bei den folgenden geometrischen Figuren die Symmetrie-Achsen ein

a)

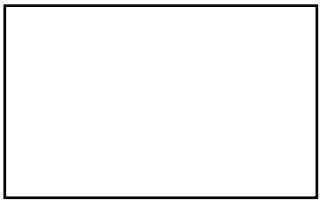

b)

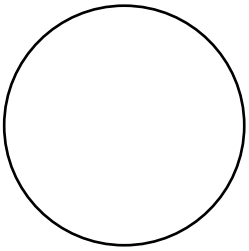

c)

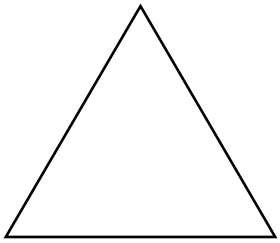

d)

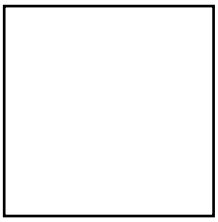

e)

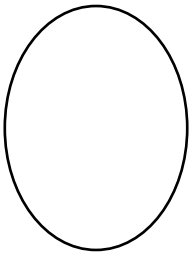

f)

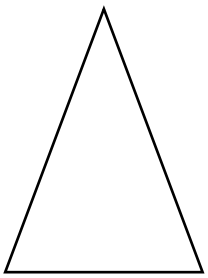

g)

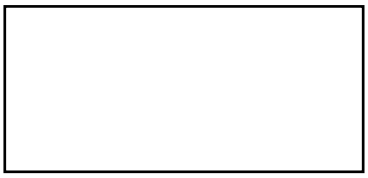

h)

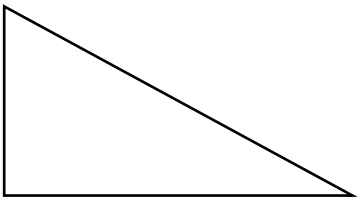

i)

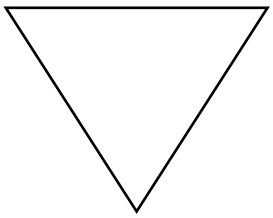

j)

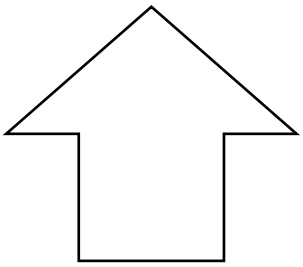